Comment se forment les courants atmosphériques, quelle influence ont-ils sur la saison des pluies ?

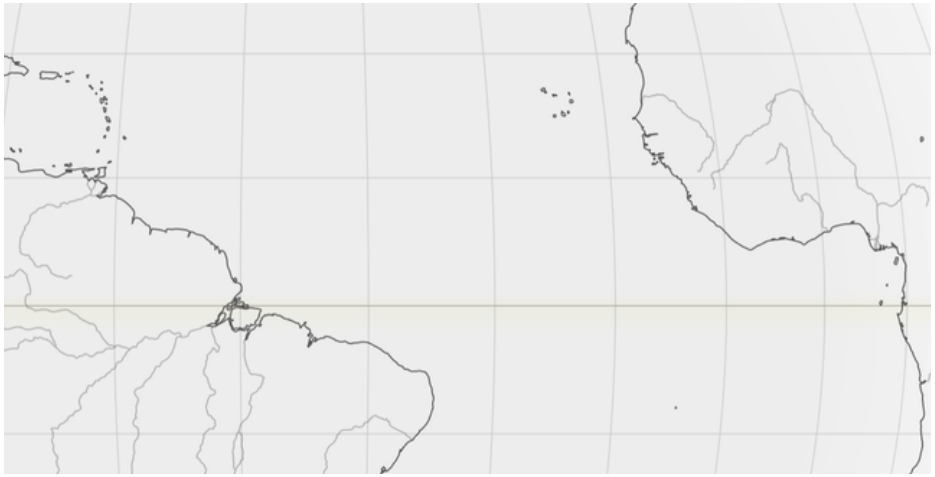

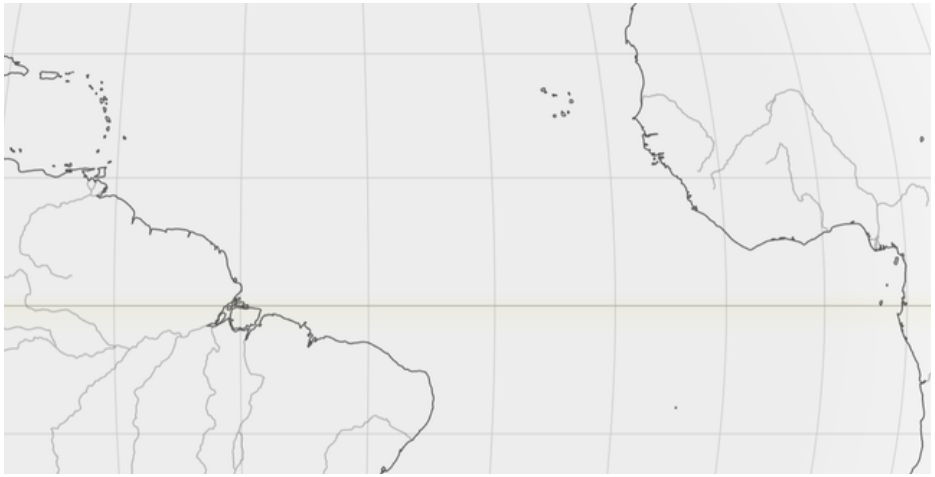

Cartes représentants les nuages de la zone intertropicale de convergence en saison sèche (en haut) et en saison des pluies (en bas).
Les flèches représentent les directions principales des courants atmosphériques.

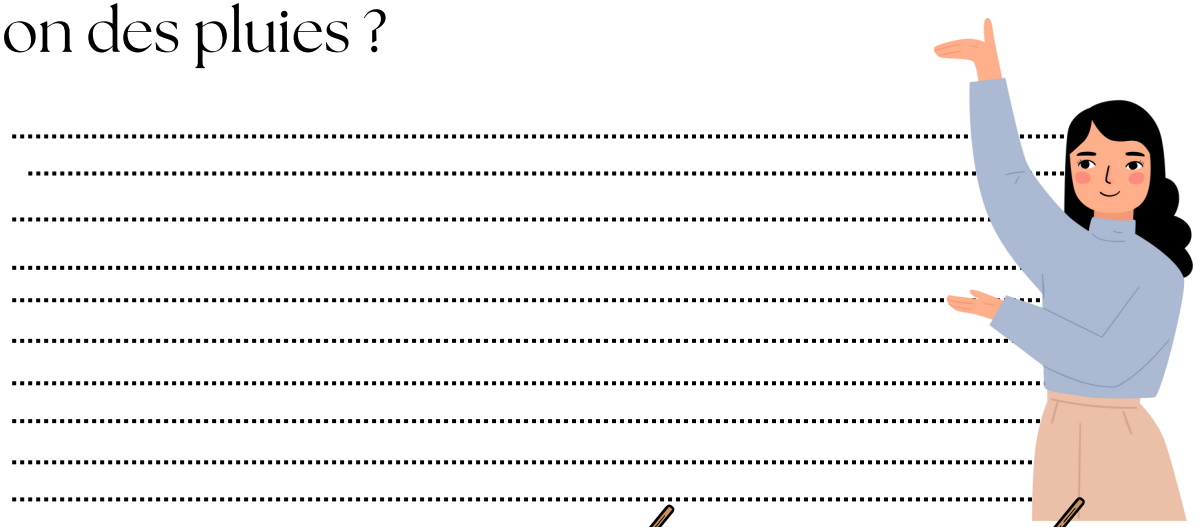

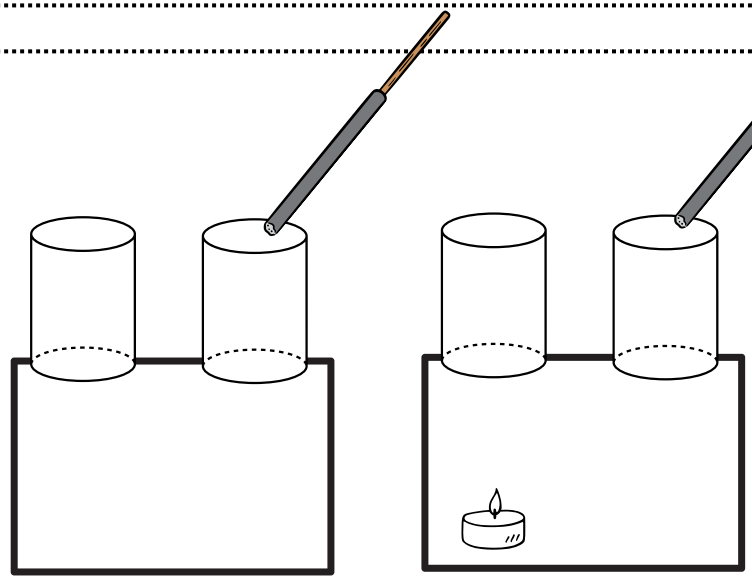

Elément du modèle	Correspondance dans la réalité
Fumée de l'encens	
Bougie	
Ensemble tubes + boite	Cellule atmosphérique

Modèle expliquant l'origine des courants atmosphériques